Teoría 2º E.E.

NOMBRE _____ 5

1-

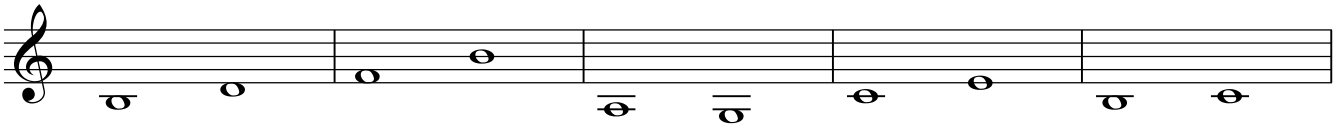

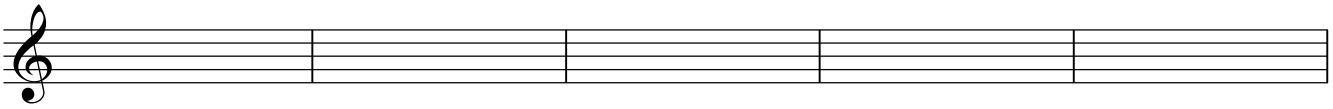

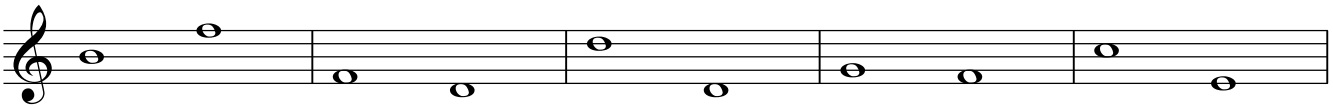

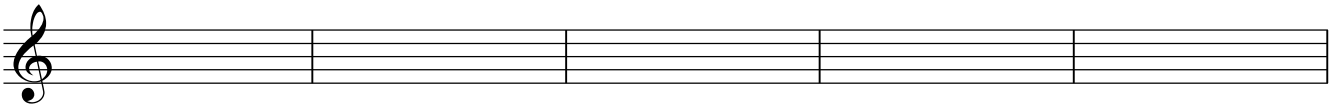

Clasifica e invierte estos intervalos:

2.- Dibuja estas escalas, señala los semitonos, la Tónica(T) y la Dominante (D)

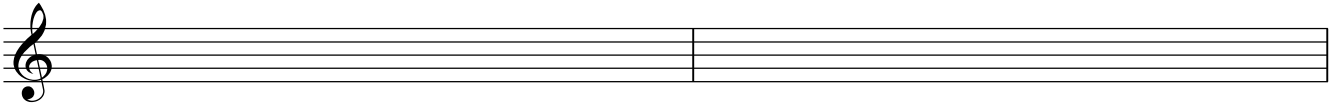

Fa Mayor

Re menor

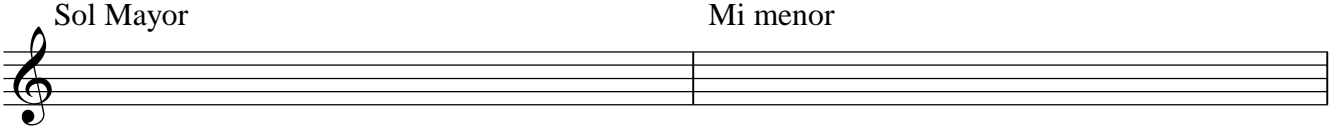

Sol Mayor

Mi menor

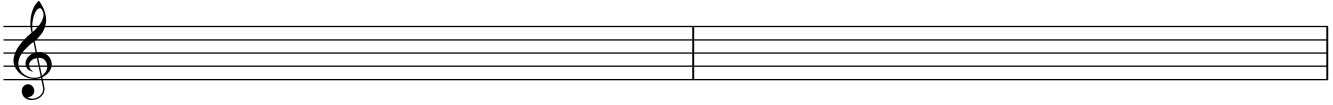

Si ♭ Mayor

Sol menor

3.-

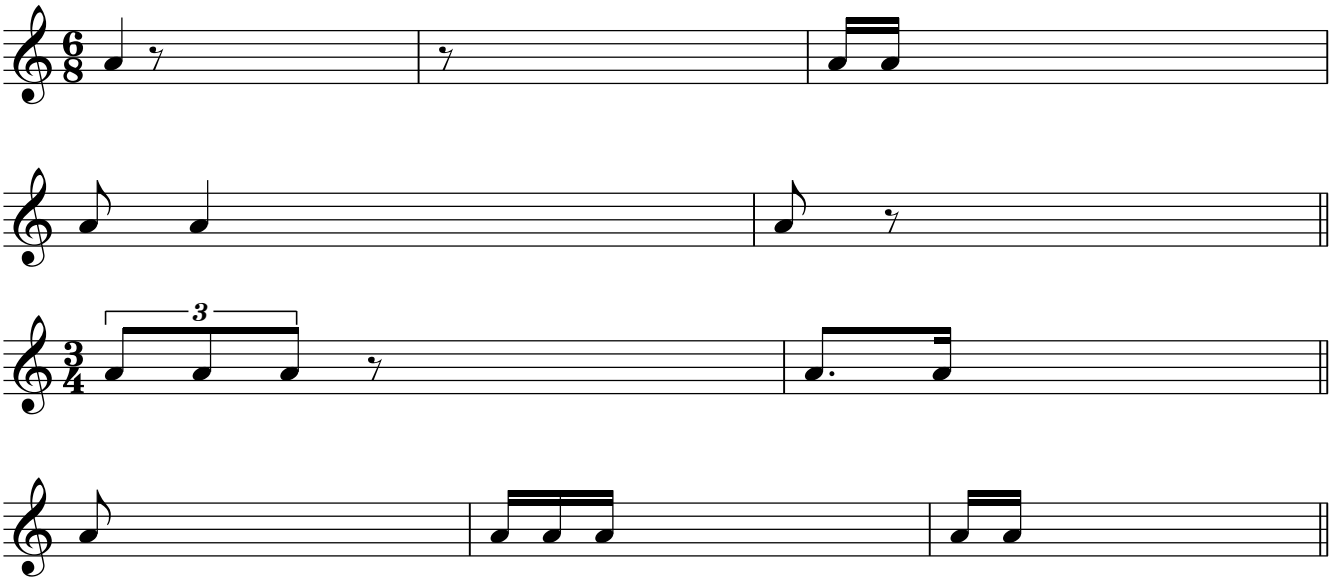

Completa estos compases con figuras y silencios:

4 a)

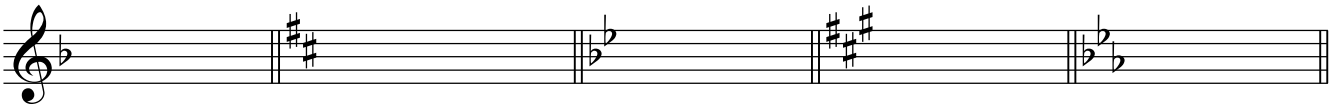

.- Escribe las tonalidades a las que corresponden estas armaduras:

4 b)

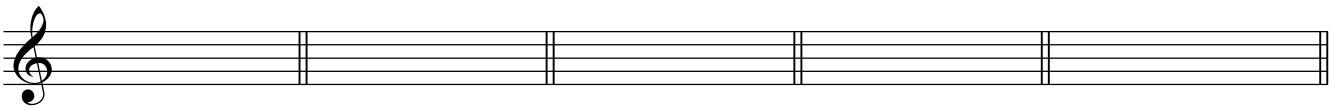

.- Dibuja las armaduras a las que corresponden estas tonalidades:

Si menor | Si ♭ Mayor | Re Mayor | Re menor | La Mayor

5.-

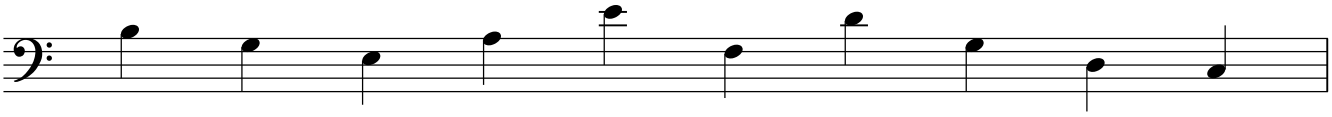

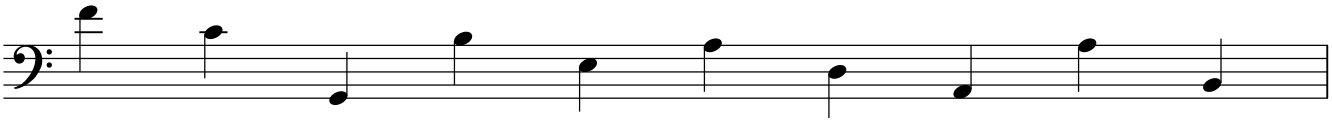

Nombra estas notas en clave de Fa en 4ª línea: