1º E.P.
Semana del 6 al 12 de abril

NOMBRE_____

1.-

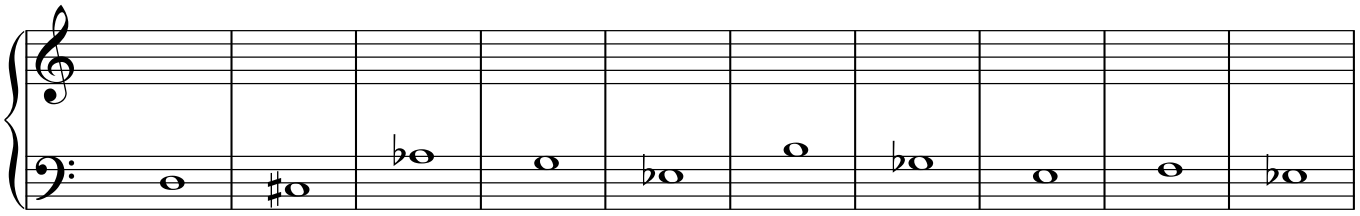

Construye estos acordes:

PM Pm 5+ 5Dis 7+ PM Pm 5+ 5 Dis 7+

2.-

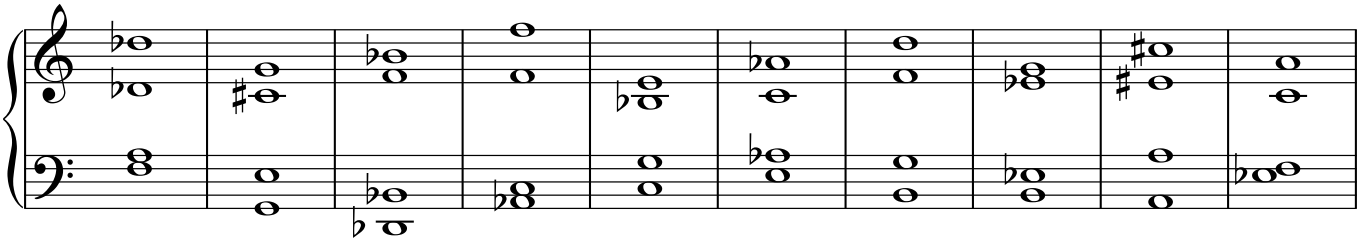

Clasifica estos acordes indicando su estado:

_____

_____

3.-

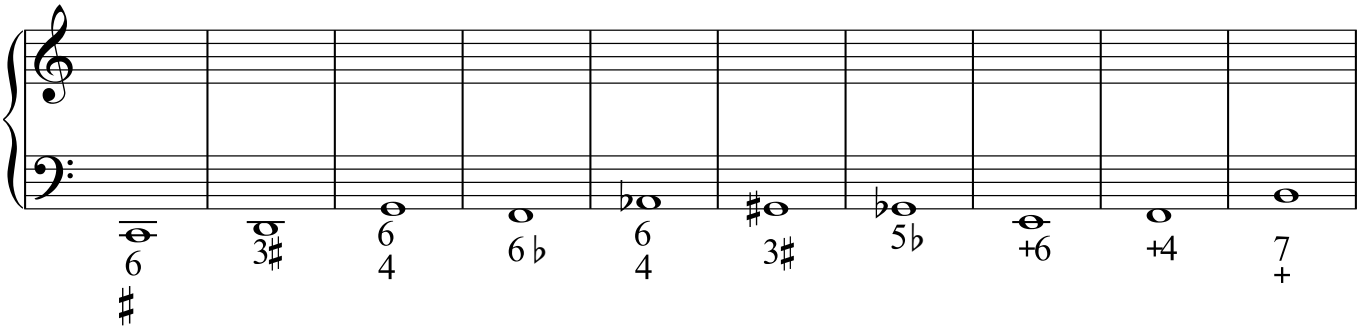

Forma los siguientes acordes en la posición que se indica:

4.-

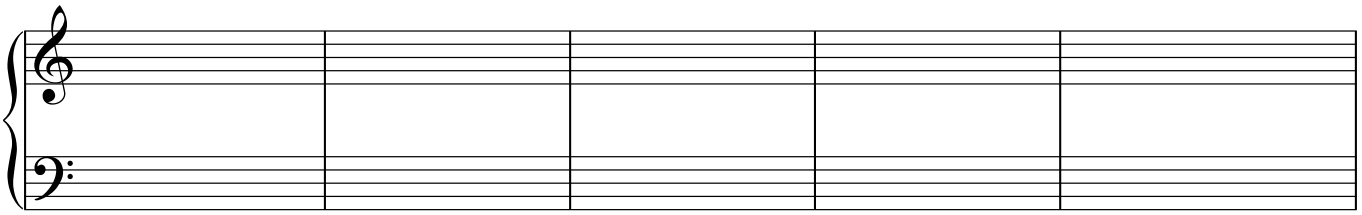

Construye y nombra las cadencias de La M:

_____

Copyright © Ana Madorrán 2019

5.-

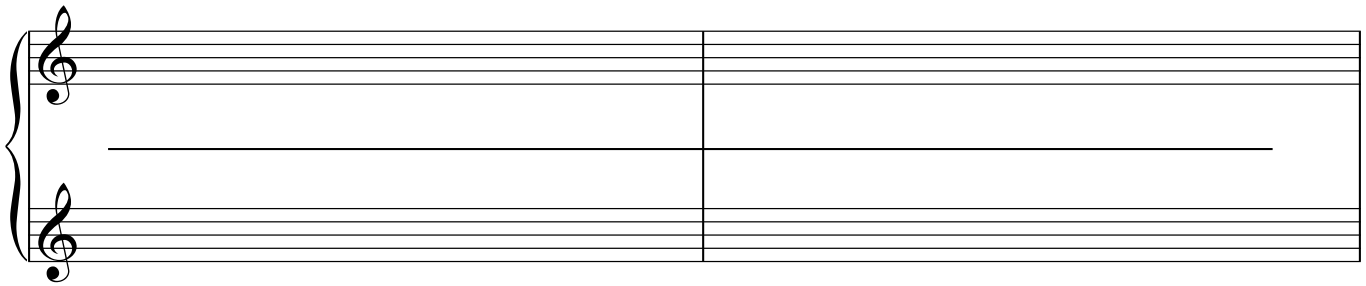

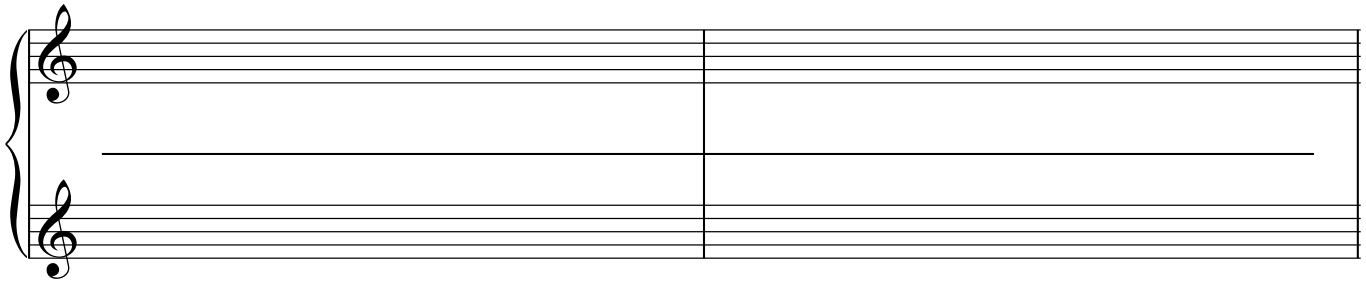

Construye y nombra las escalas modales y sus plagales:

6.-

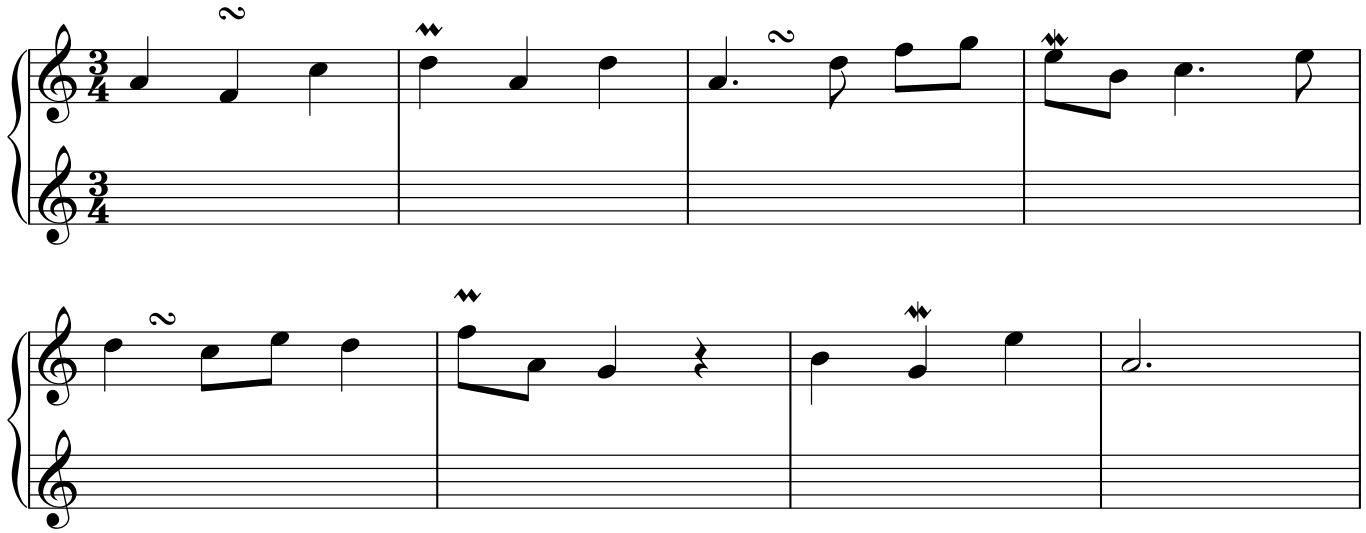

Escribe la realización de estos adornos:

5.-

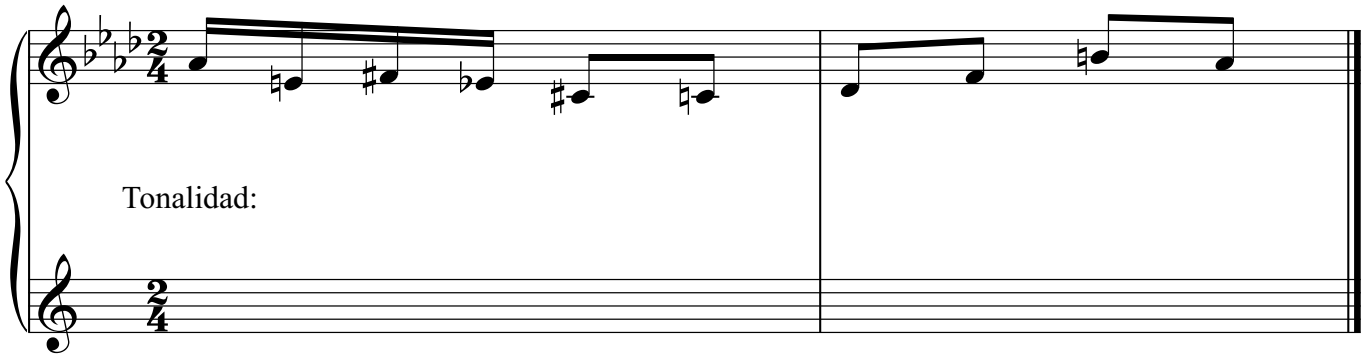

Transporta este fragmento un intervalo de 2ª menor desc.:

Tonalidad:

Copyright © Ana Madorrán 2019