Teoría 2º E.E.
Semana del 27 de abril al 3 de mayo

NOMBRE_____

1- Clasifica e invierte estos intervalos:

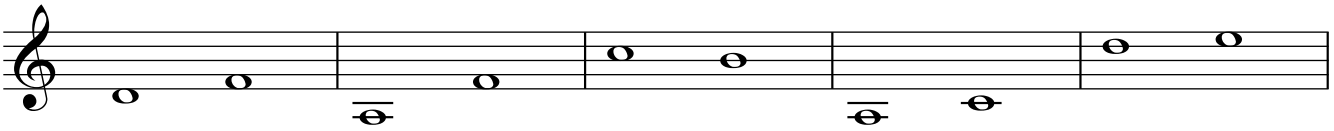

_____

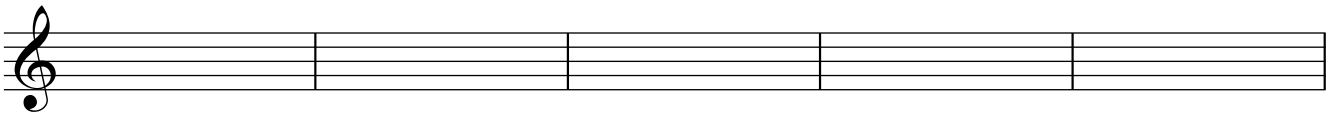

_____

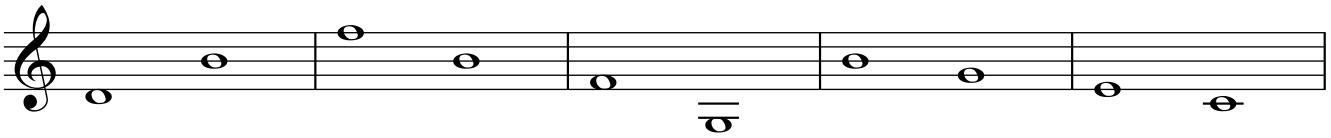

_____

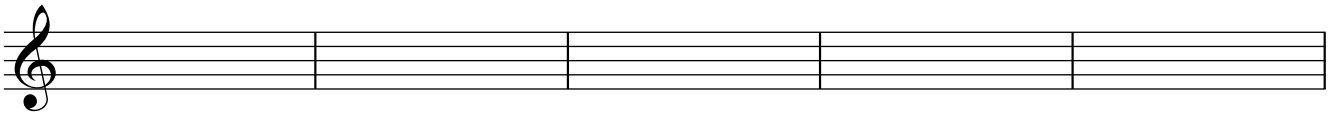

_____

2.- Dibuja estas escalas, señala los semitonos, la Tónica(T), la Subdominate (SD) y la Dominante (D)

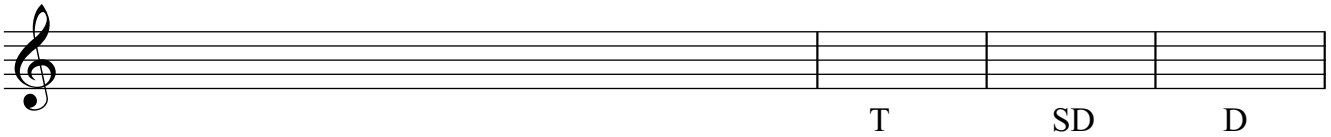

Mi menor

T SD D

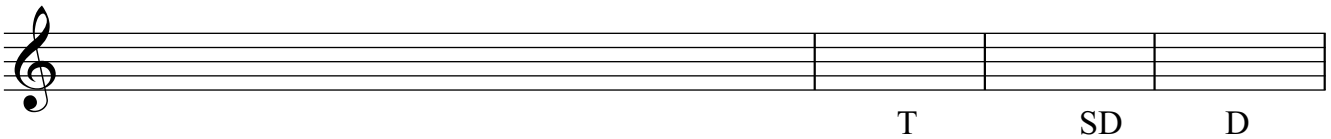

Fa ♯ menor

T SD D

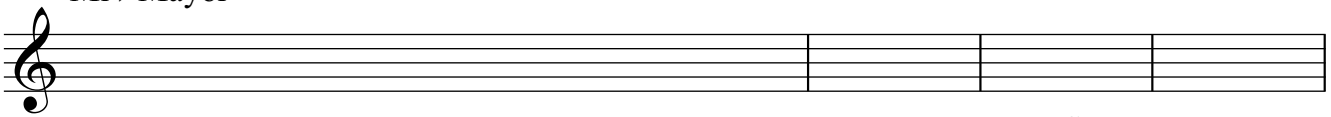

Mi ♭ Mayor

T SD D

© Ana Madorrán 2019

3.-

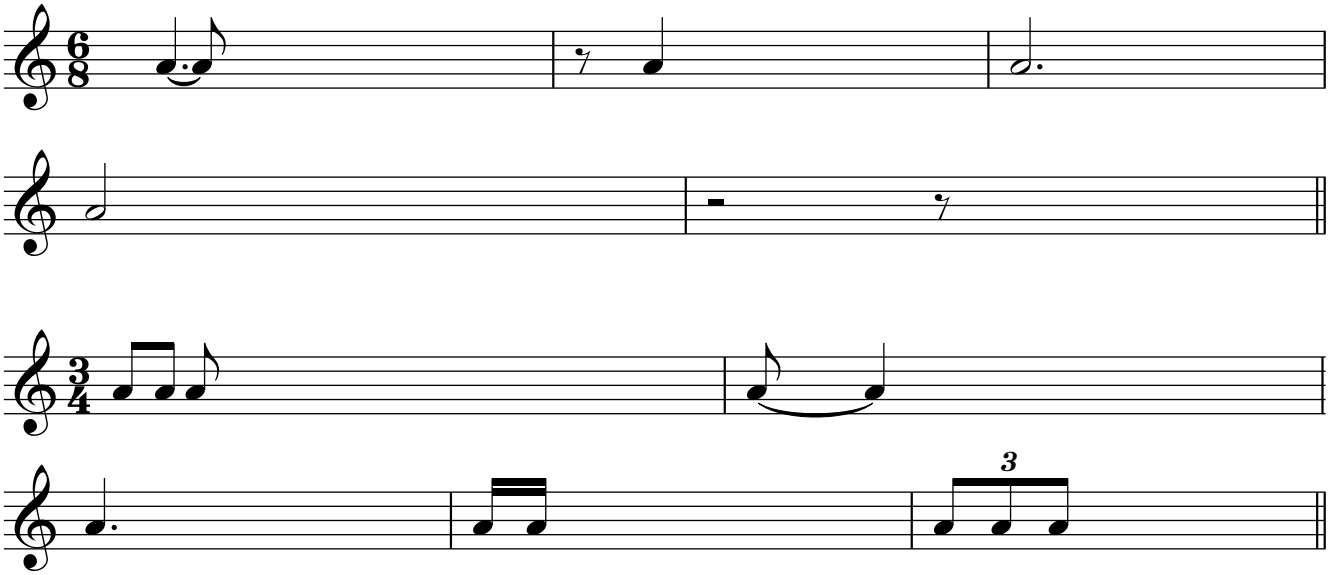

Completa estos compases con figuras y silencios:

4 a)

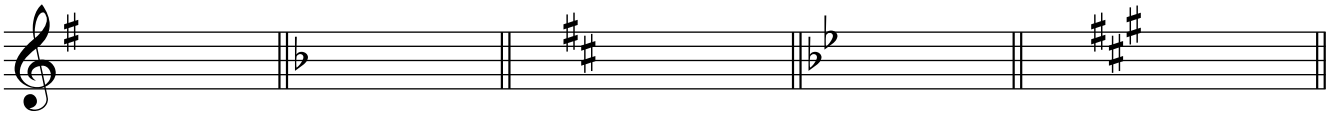

.- Escribe las tonalidades a las que corresponden estas armaduras:

_____

_____

4 b)

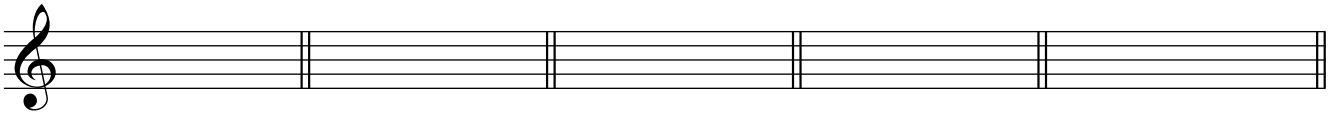

.- Dibuja las armaduras a las que corresponden estas tonalidades:

Do menor Fa♯ menor Mi menor Re menor La Mayor

5.- Nombra estas notas en clave de Fa en 4ª línea:

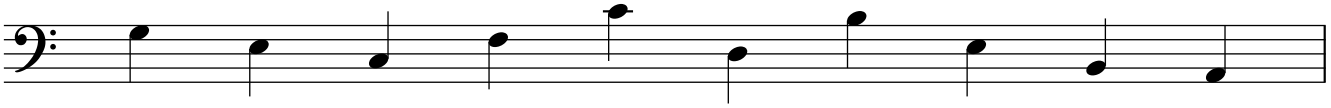

_____

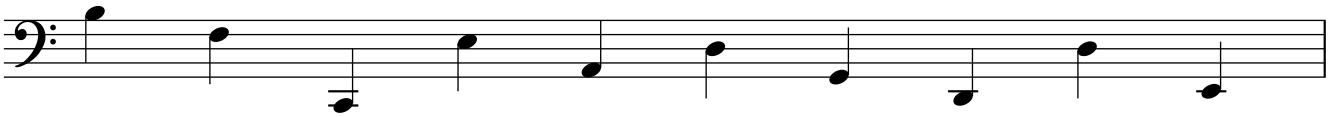

_____

© Ana Madorrán 2019