Teoría 2º E.E.
Semana del 13 al 19 de abril

NOMBRE _____

Para hacer esta ficha debes aprender estas cuatro tonalidades nuevas:

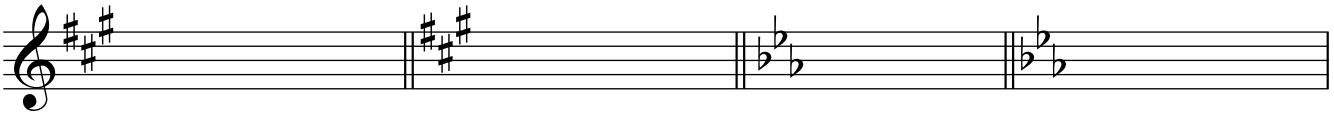

La Mayor	Fa ♯ menor	Mi ♭ Mayor	Do menor
tiene 3 ♯	tiene 3 ♯	tiene 3 ♭	tiene 3 ♭
para fa,do y sol	para fa,do y sol	para si ,mi y la	para si ,mi y la

1-

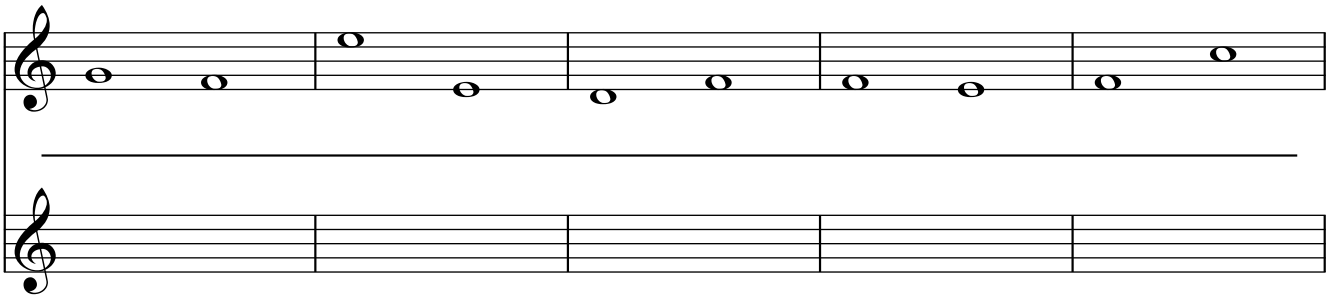

Clasifica e invierte estos intervalos:

_____

_____

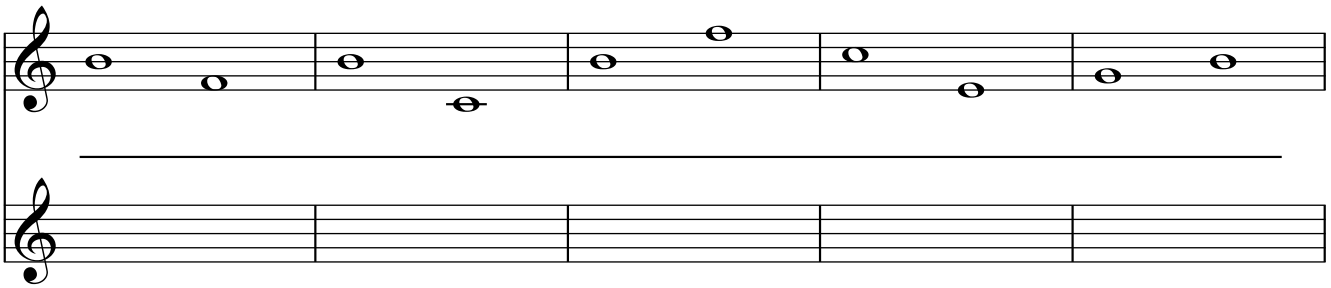

_____

_____

2.-

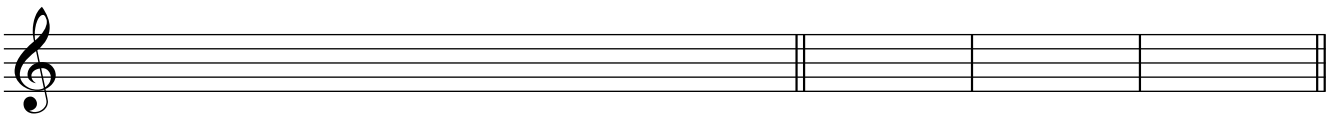

Dibuja estas tonalidades e indica los semitonos, la tónica (T) subdominante (SD) y la dominante (D):

Do menor

Copyright © Ana Madorrán 2020

2 Mi menor

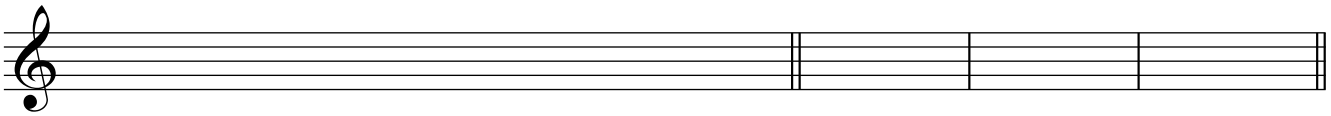

Mi ♭ Mayor

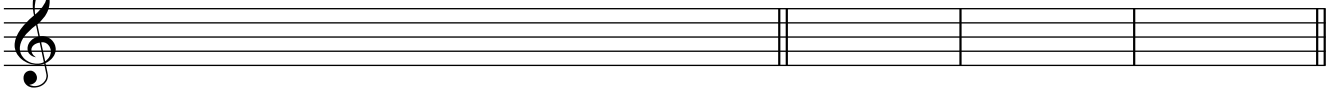

3.-

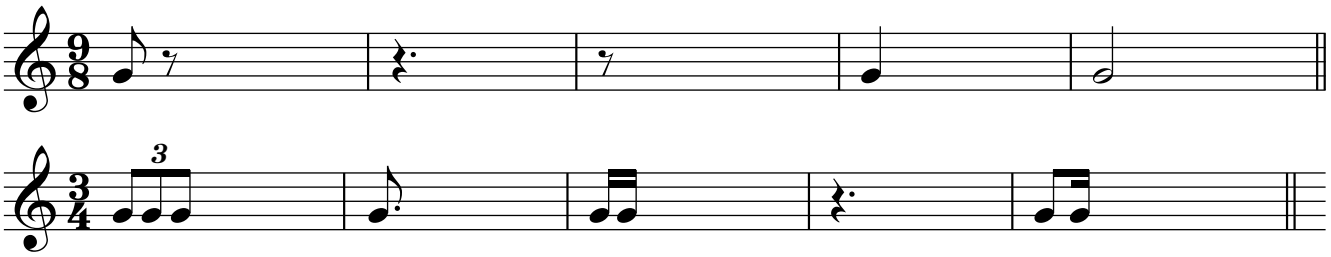

Completa estos compases con figuras y silencios:

4.-

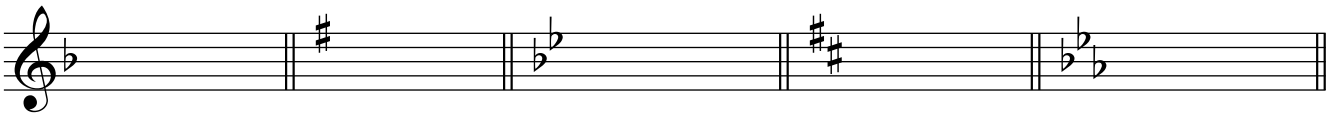

¿A qué tonalidades pertenecen estas armaduras?:

5.-

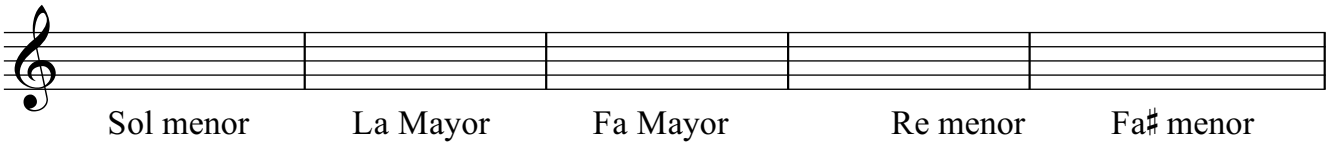

Dibuja las armaduras de estas tonalidades:

6.-

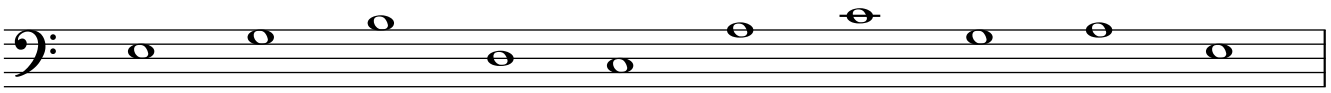

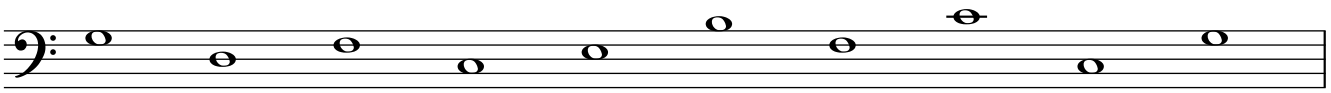

Escribe debajo de cada nota su nombre:

Copyright © Ana Madorrán 2020