1º EE Teoría

NOMBRE _____

1.-

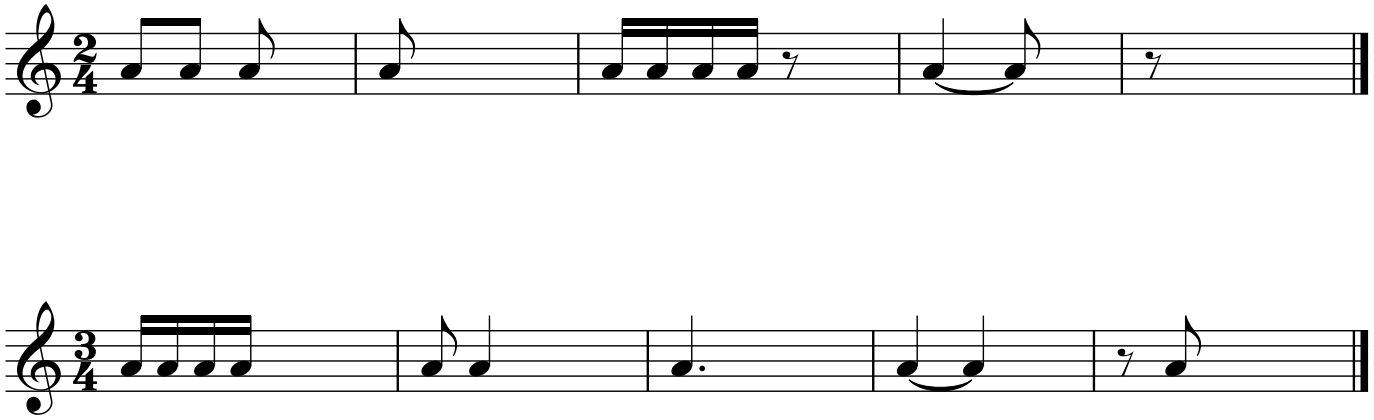

Completa estos compases con figuras y silencios:

2.-

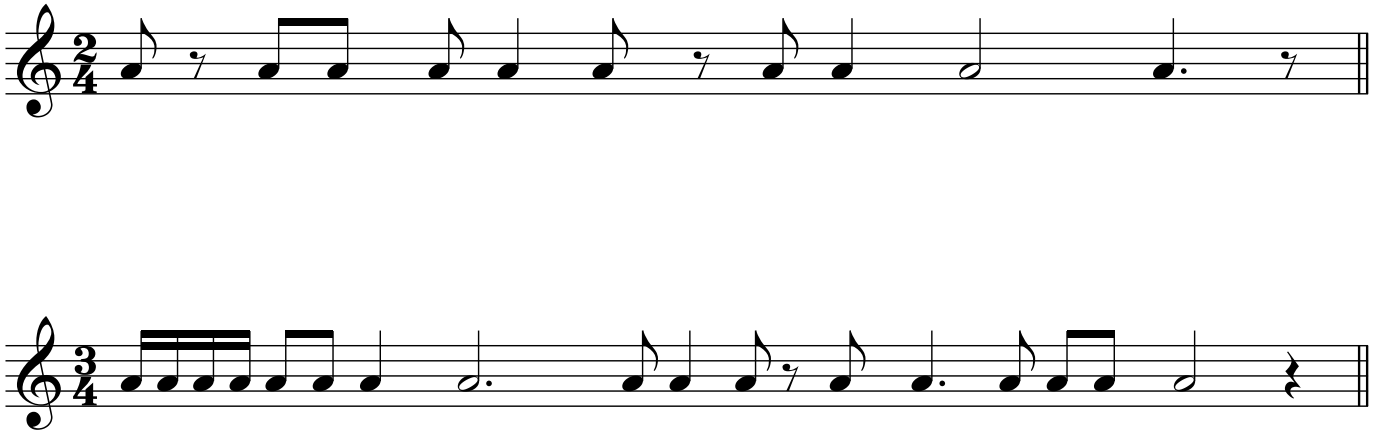

Dibuja las líneas divisorias:

3.- Dibuja las escalas de Do Mayor y La menor.
Señala los semitonos, la Tónica (T) y la Dominante (D):

Do Mayor

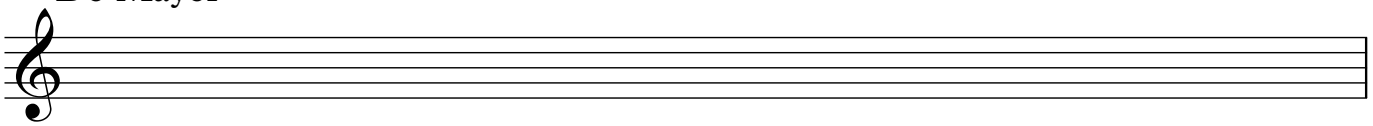

La menor

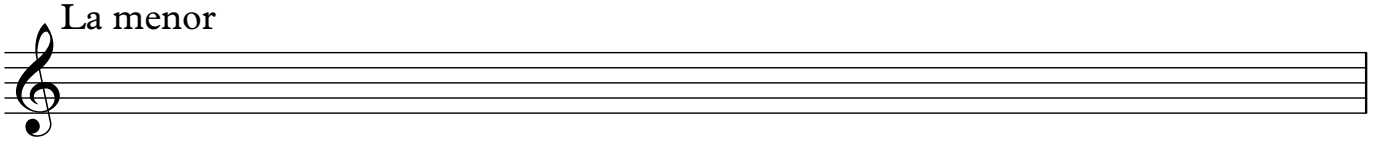

4.- Escribe debajo de cada nota su nombre:

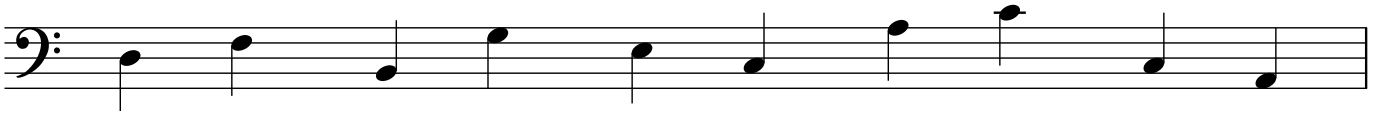

_____

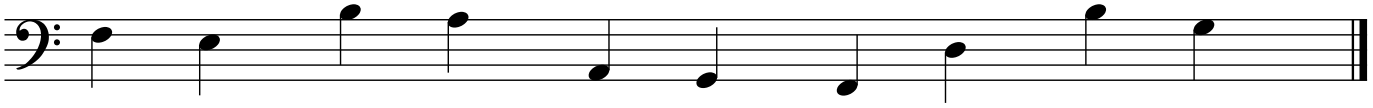

_____

5.- Explica para qué sirven estos signos:

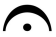 _____

mf _____

♯ _____

♭ _____

:‖ _____